Çürük Dişler Çıkarma Oyunu

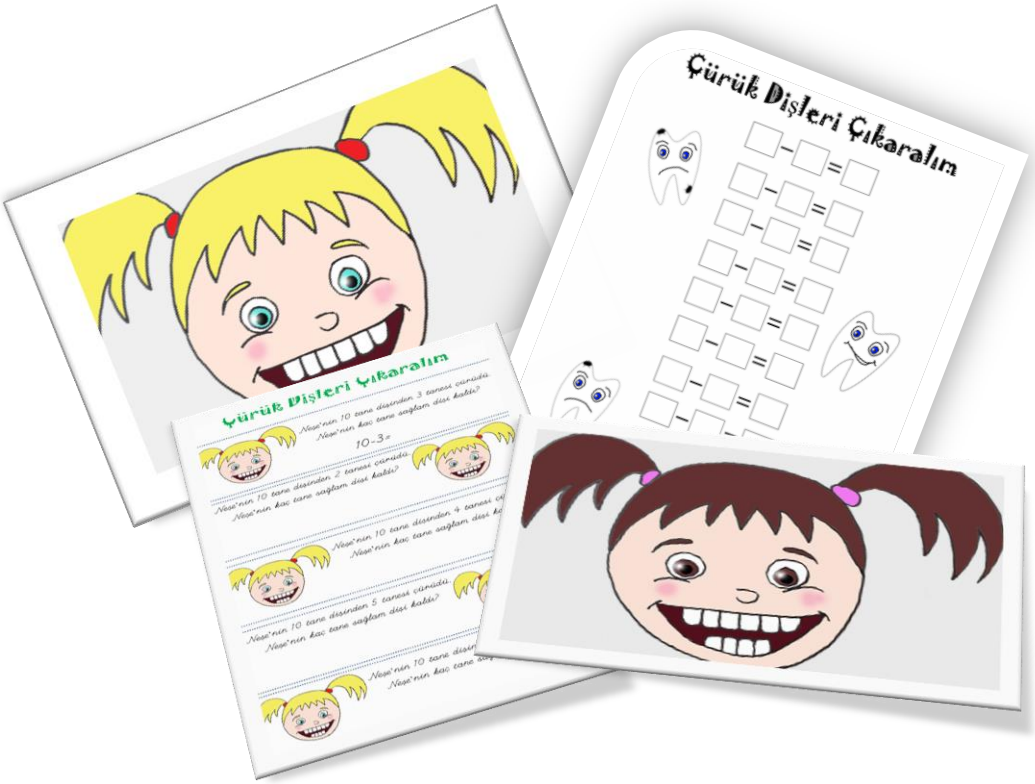

Oyunun oynanışı

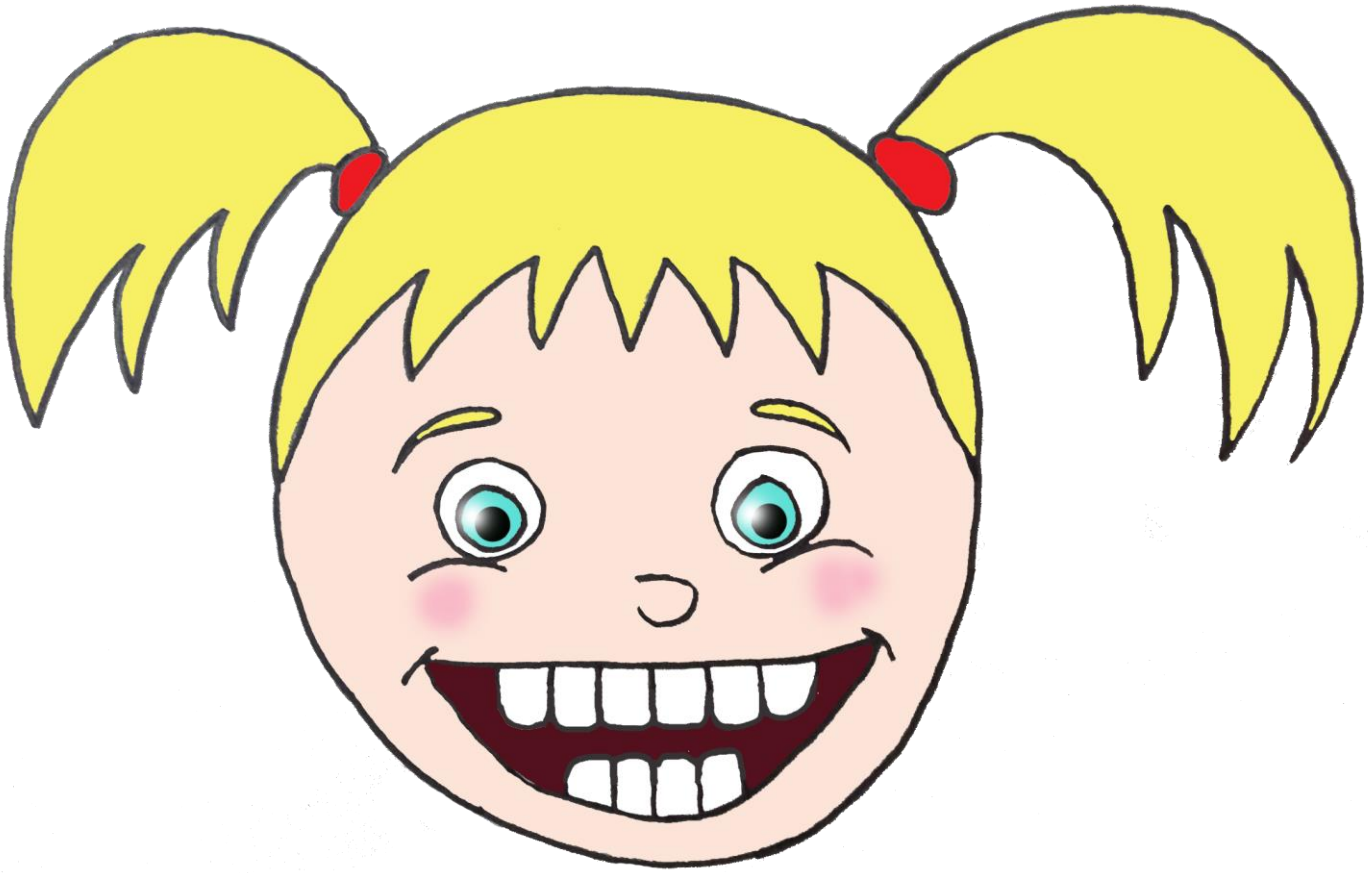

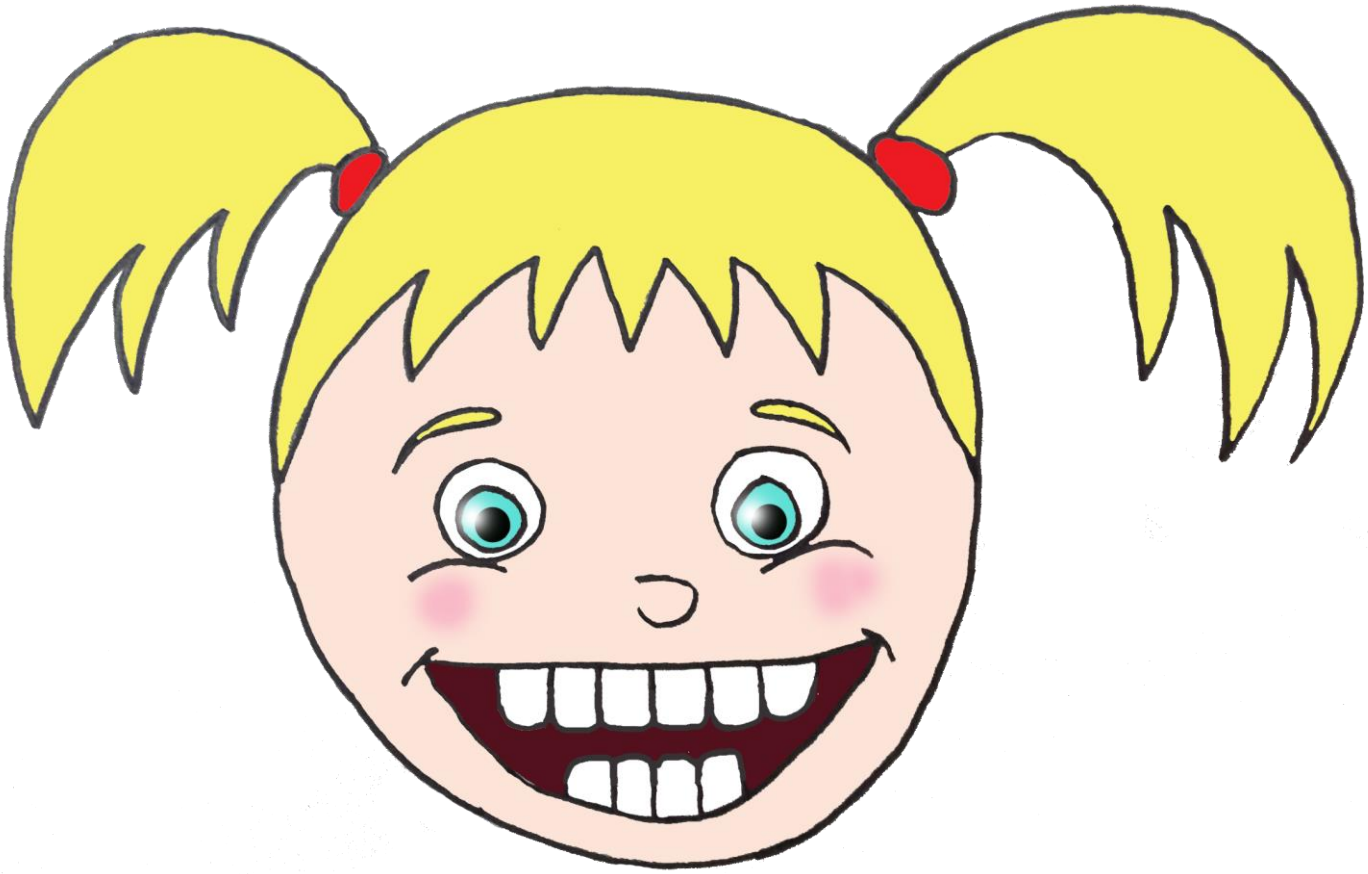

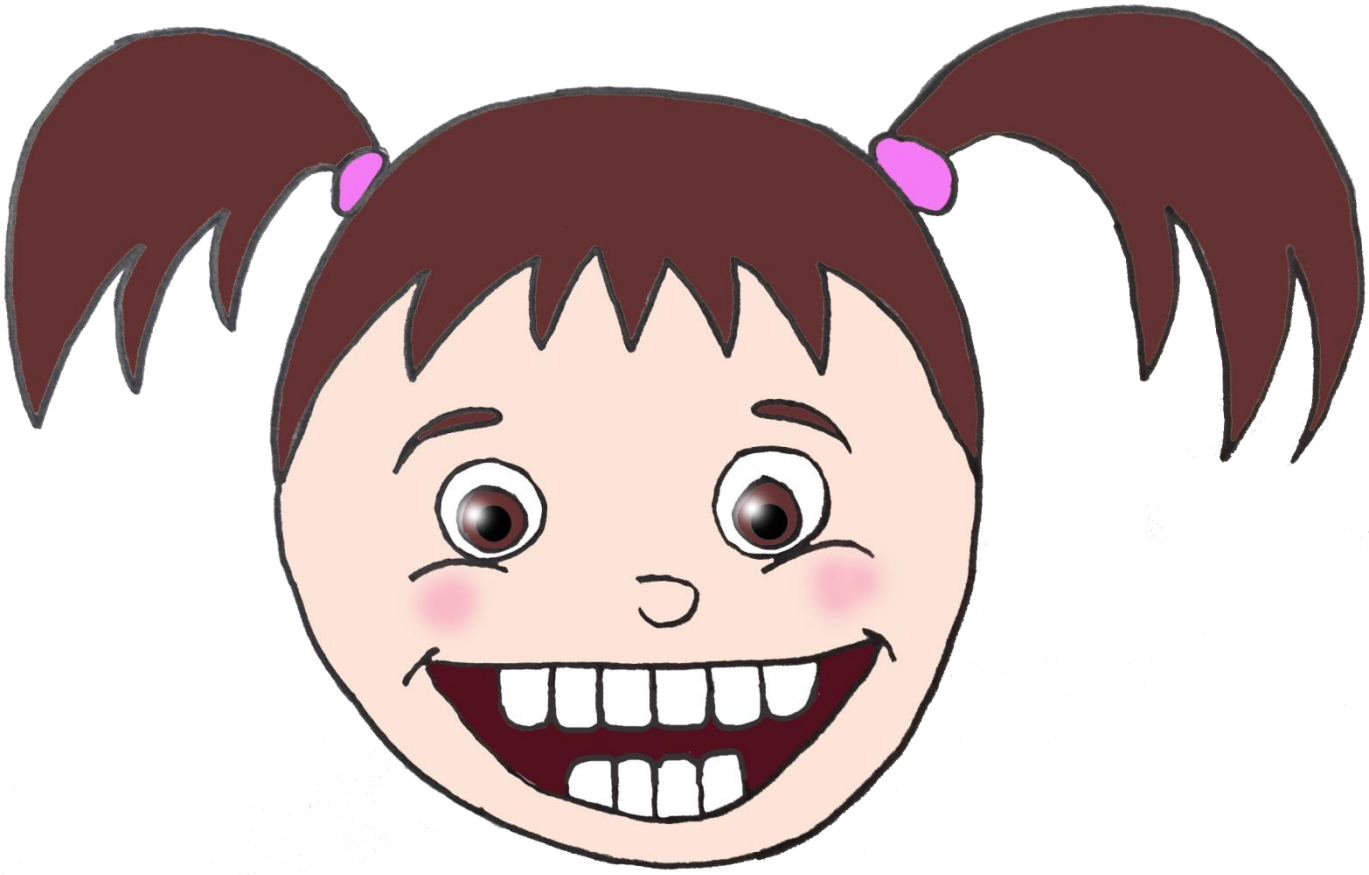

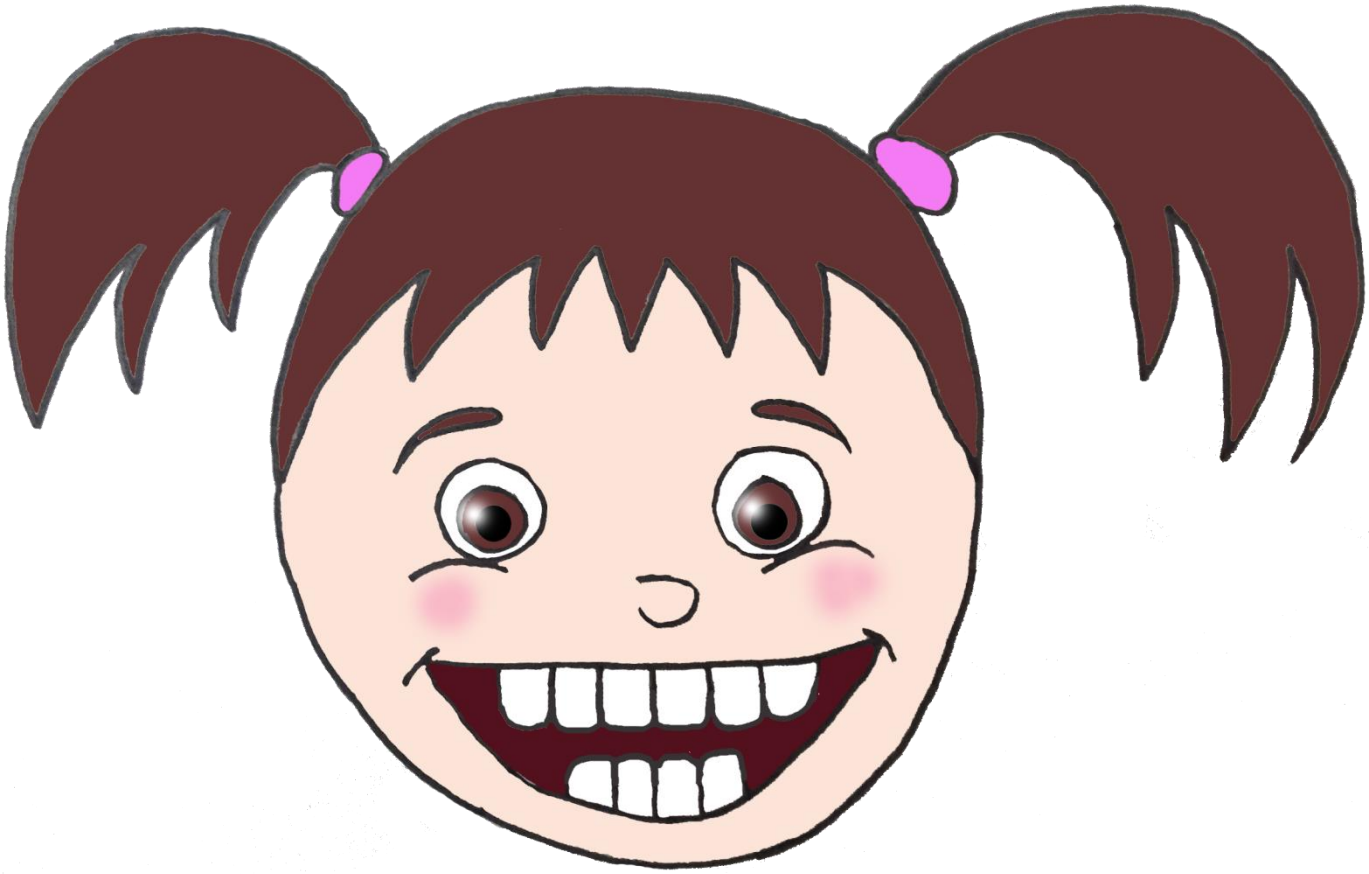

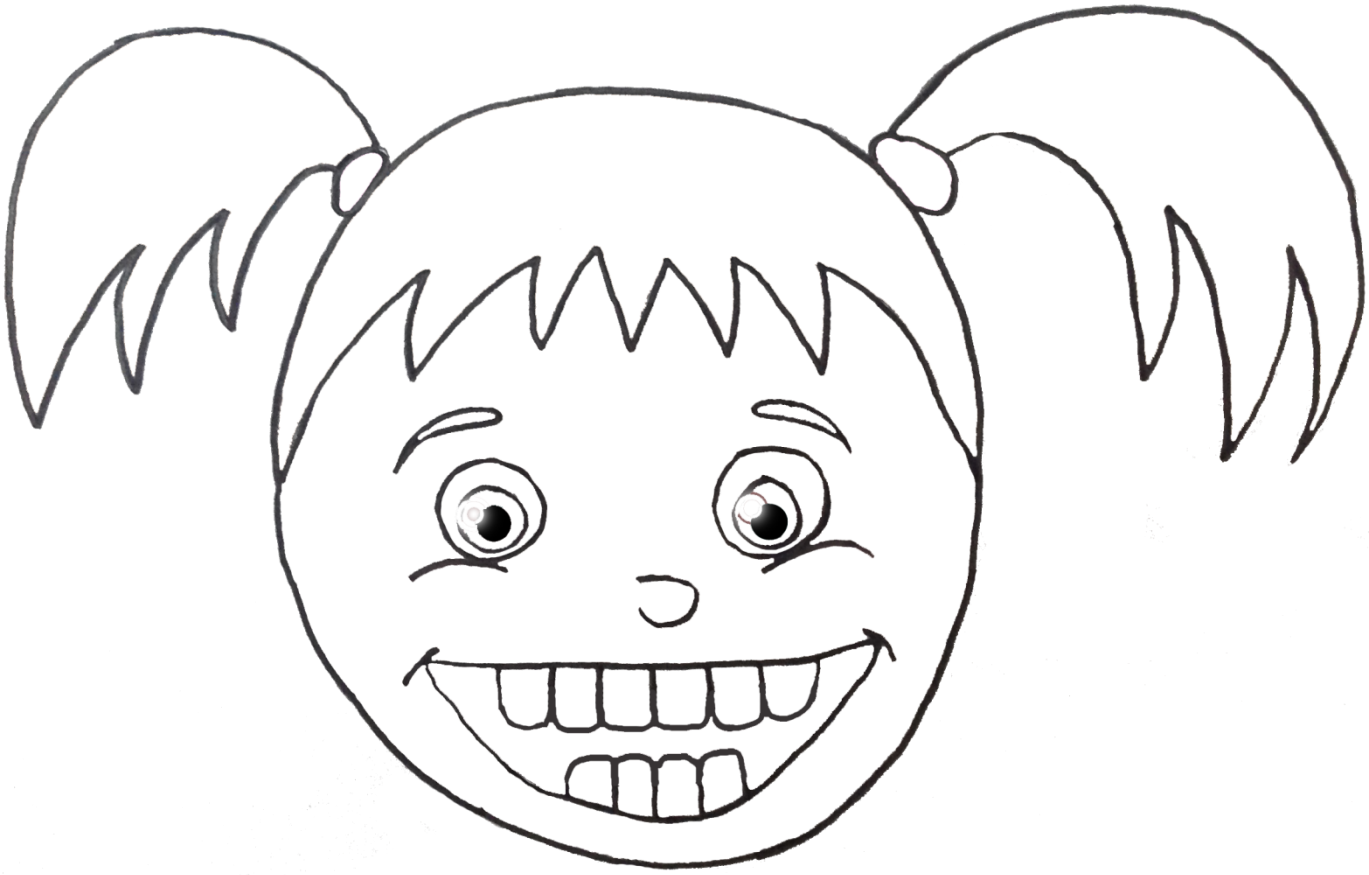

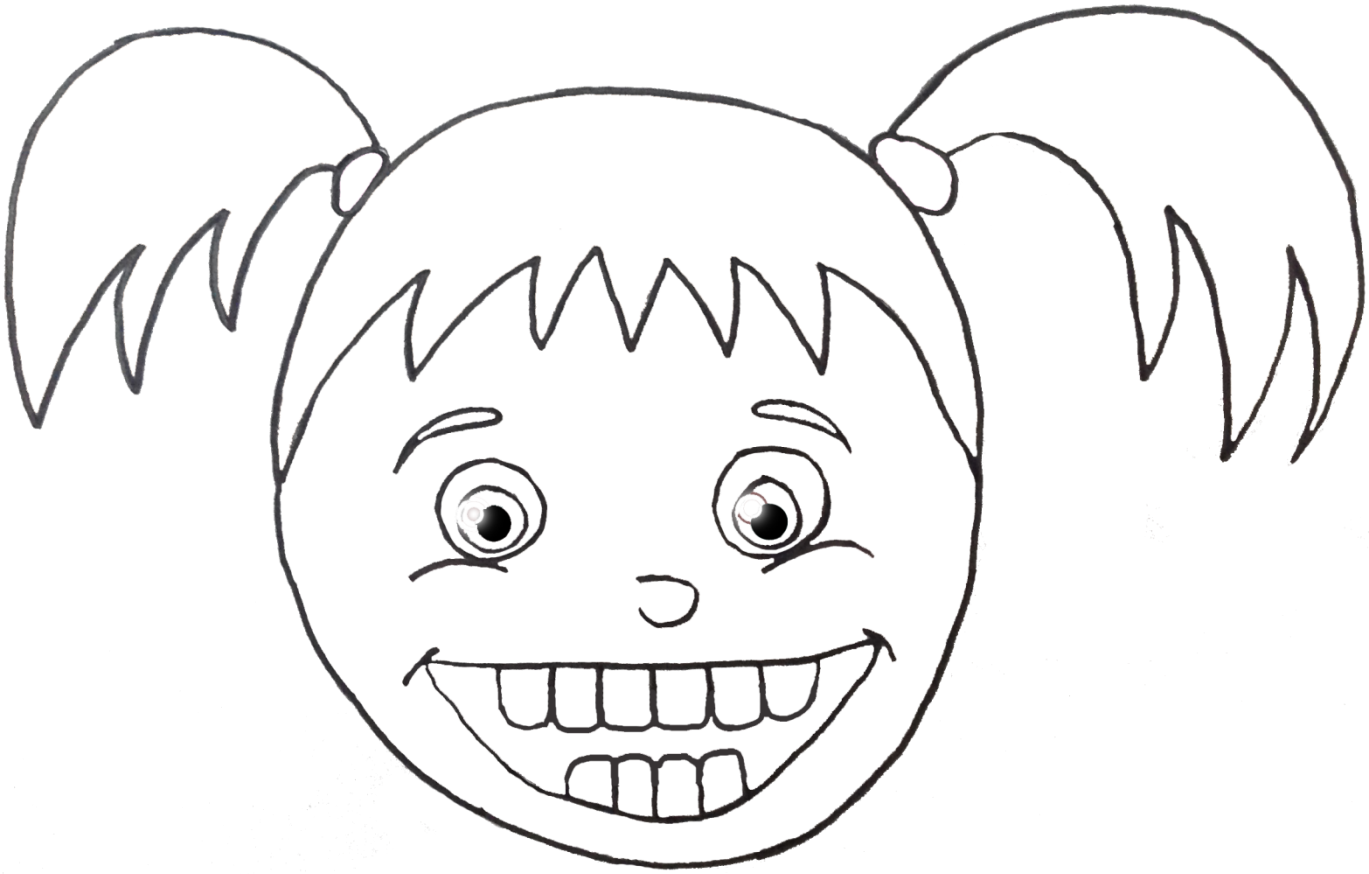

Bu oyun çıkarma işlemine hazırlık ve basit problem çözümlerinin kavratılması amacı ile oynatılabilir. İlk olarak A5 boyutundaki çocuk resimleri öğrenci sayısı kadar çıktı alınıp yapışkanlı jelatinle kaplanır. Öğrenciler bir zar atarak gelen sayı kadar dişi siyah keçeli kalemle boyayarak çürütür. Geri kalan sağlam dişler sayılarak sonuç bulunur. İkinci aşamada çıkarma işlemleri boş işlem kutularının olduğu çalışma kâğıdına yapılır. Son aşamada Problem kâğıtlarındaki problemler yine çocukların dişleri siyah boyayla çürütülerek çözdürülür.

Hazırlayan: Şebnem DEMİR

Çürük Dişleri Çıkaralım

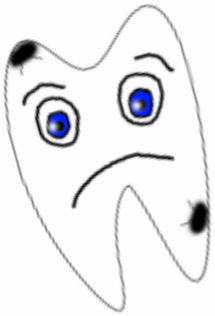

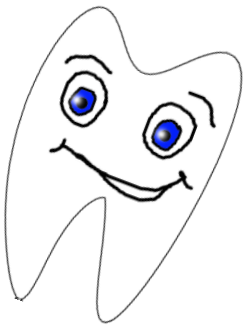

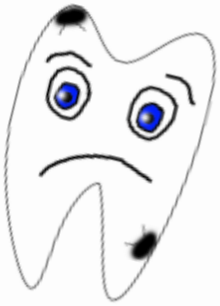

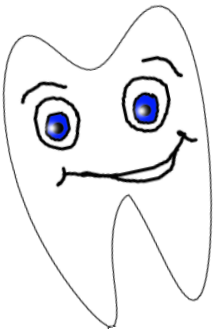

	−		=	
	−		=	
	−		=	
	−		=	
	−		=	
	−		=	
	−		=	
	−		=	
	−		=	
	−		=	
	−		=	
	−		=	

Çürük Dişleri Çıkaralım

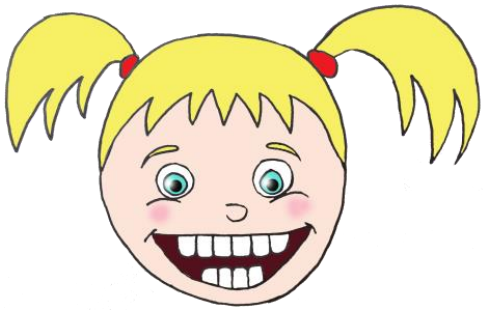

Neşe'nin 10 tane dişinden 3 tanesi çürüdü.
Neşe'nin kaç tane sağlam dişi kaldı?

10-3=

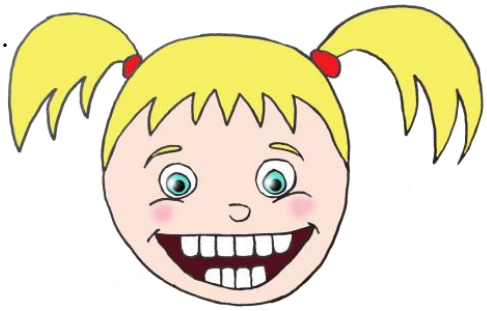

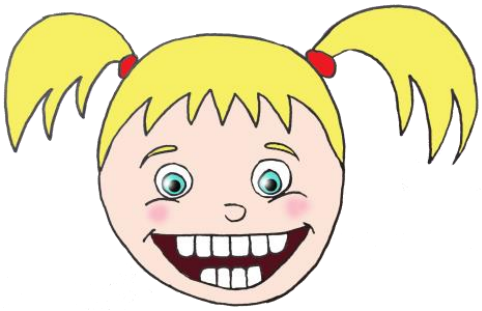

Neşe'nin 10 tane dişinden 2 tanesi çürüdü.
Neşe'nin kaç tane sağlam dişi kaldı?

Neşe'nin 10 tane dişinden 4 tanesi çürüdü.
Neşe'nin kaç tane sağlam dişi kaldı?

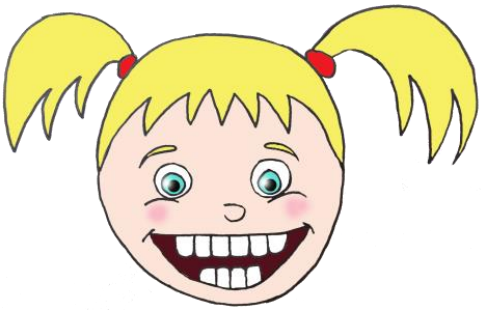

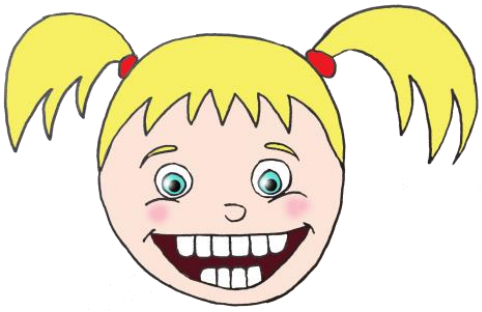

Neşe'nin 10 tane dişinden 5 tanesi çürüdü.
Neşe'nin kaç tane sağlam dişi kaldı?

Neşe'nin 10 tane dişinden 2 tanesi çürüdü.
Neşe'nin kaç tane sağlam dişi kaldı?

Çürük Dişleri Çıkaralım

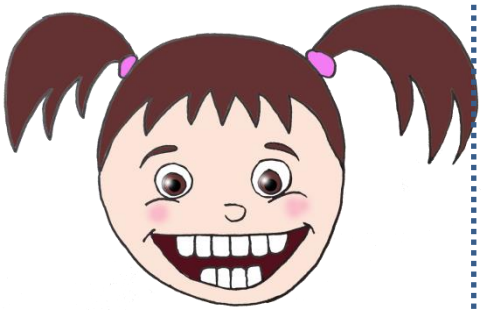

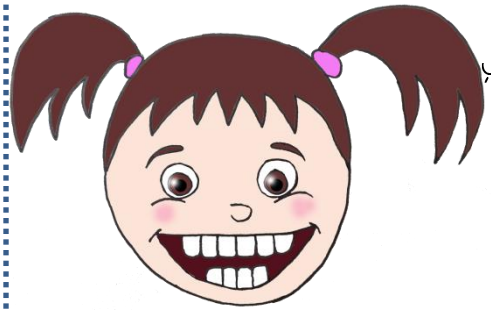

Şeyma'nın 10 tane dişinden 6 tanesi çürüdü.
Şeyma'nın kaç tane sağlam dişi kaldı?

Şeyma'nın 10 tane dişinden 8 tanesi çürüdü.
Şeyma'nın kaç tane sağlam dişi kaldı?

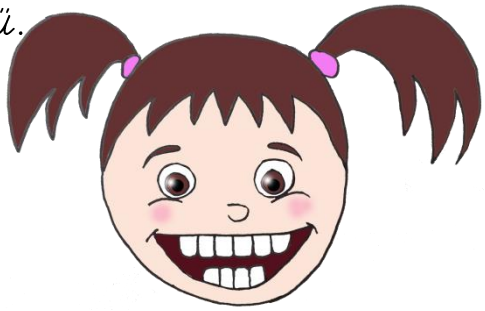

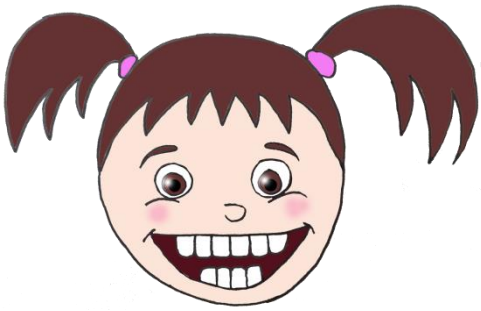

Şeyma'nın 10 tane dişinden 7 tanesi çürüdü.
Şeyma'nın kaç tane sağlam dişi kaldı?

Şeyma'nın 10 tane dişinden 1 tanesi çürüdü.
Şeyma'nın kaç tane sağlam dişi kaldı?

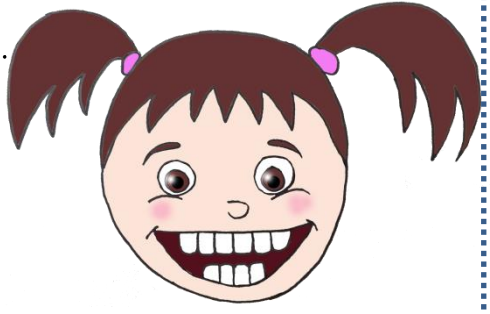

Şeyma'nın 10 tane dişinden 9 tanesi çürüdü.
Şeyma'nın kaç tane sağlam dişi kaldı?