Şekilleri onluk olarak ayırınız oluşan onlukları ,geri kalan birlikleri ve oluşan sayıyı ilgili yerlere yazınız.

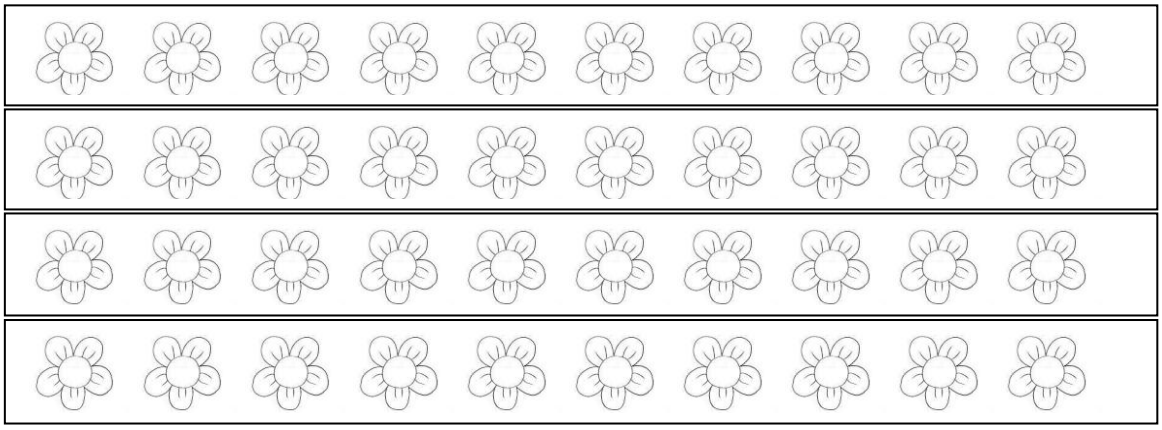

4 onluk 0 birlik= 40

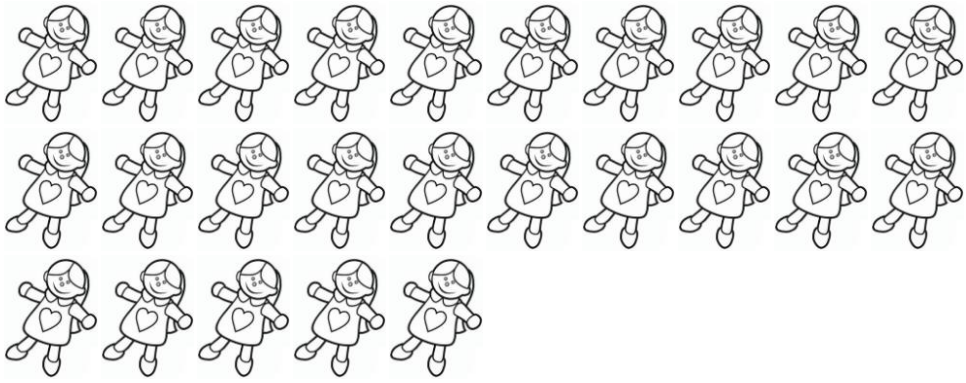

.... onluk ....birlik=....

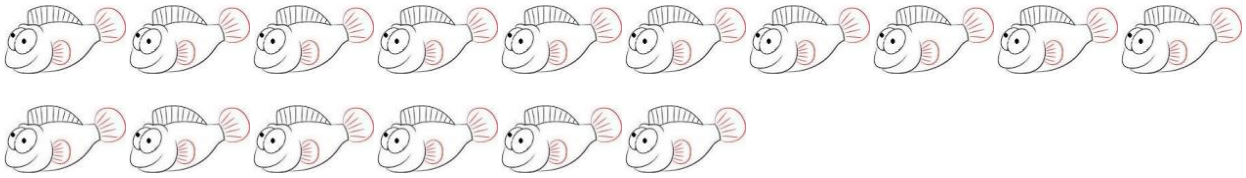

....onluk .... birlik=....

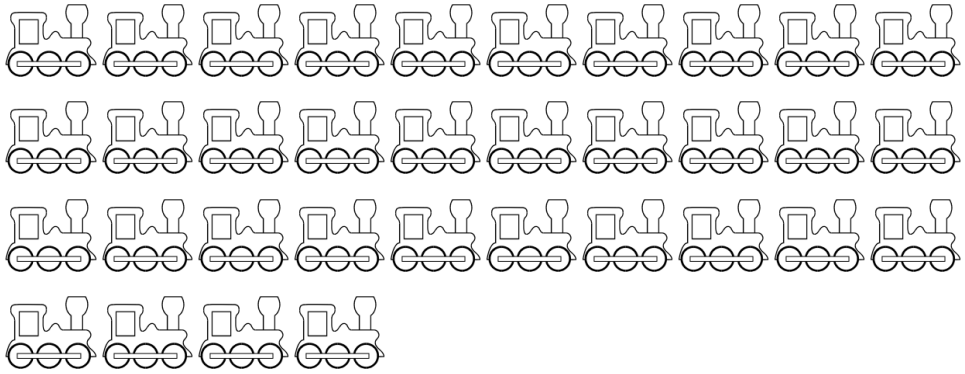

....onluk ..... birlik=

Şekilleri onluk olarak ayırınız oluşan onlukları ,geri kalan birlikleri ve oluşan sayıyı ilgili yerlere yazınız.

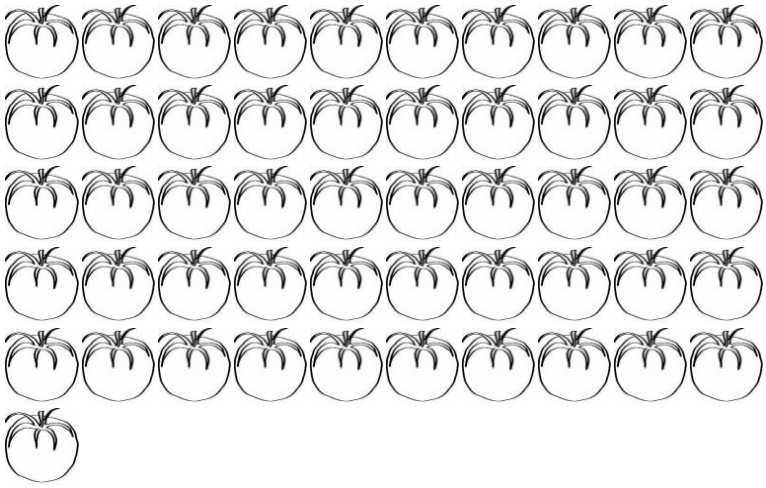

....onluk ..... birlik =

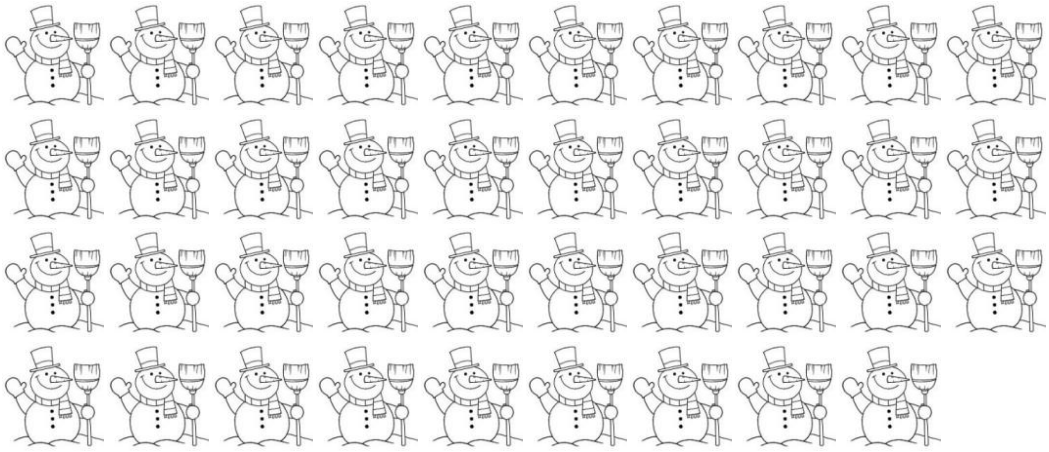

....onluk ..... birlik =

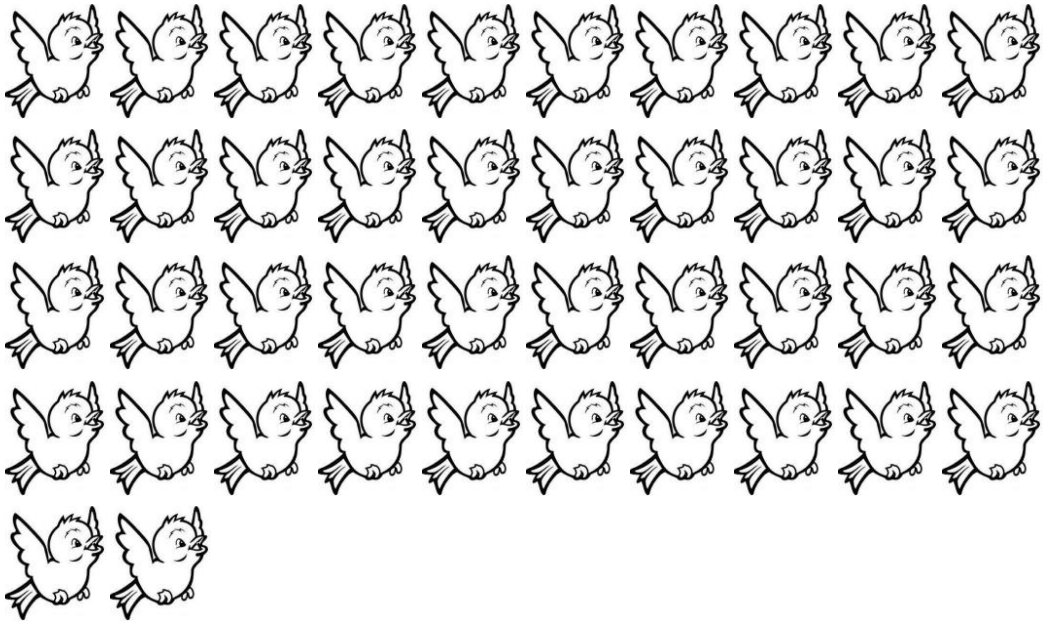

....onluk ..... birlik =