Adı : Soyadı :	**MATEMATİK** Doğal Sayılar Yüzer Biner Sayma	Etkinlik 1

Aşağıdaki sayılardan başlayarak 100' er arttırarak yazınız.

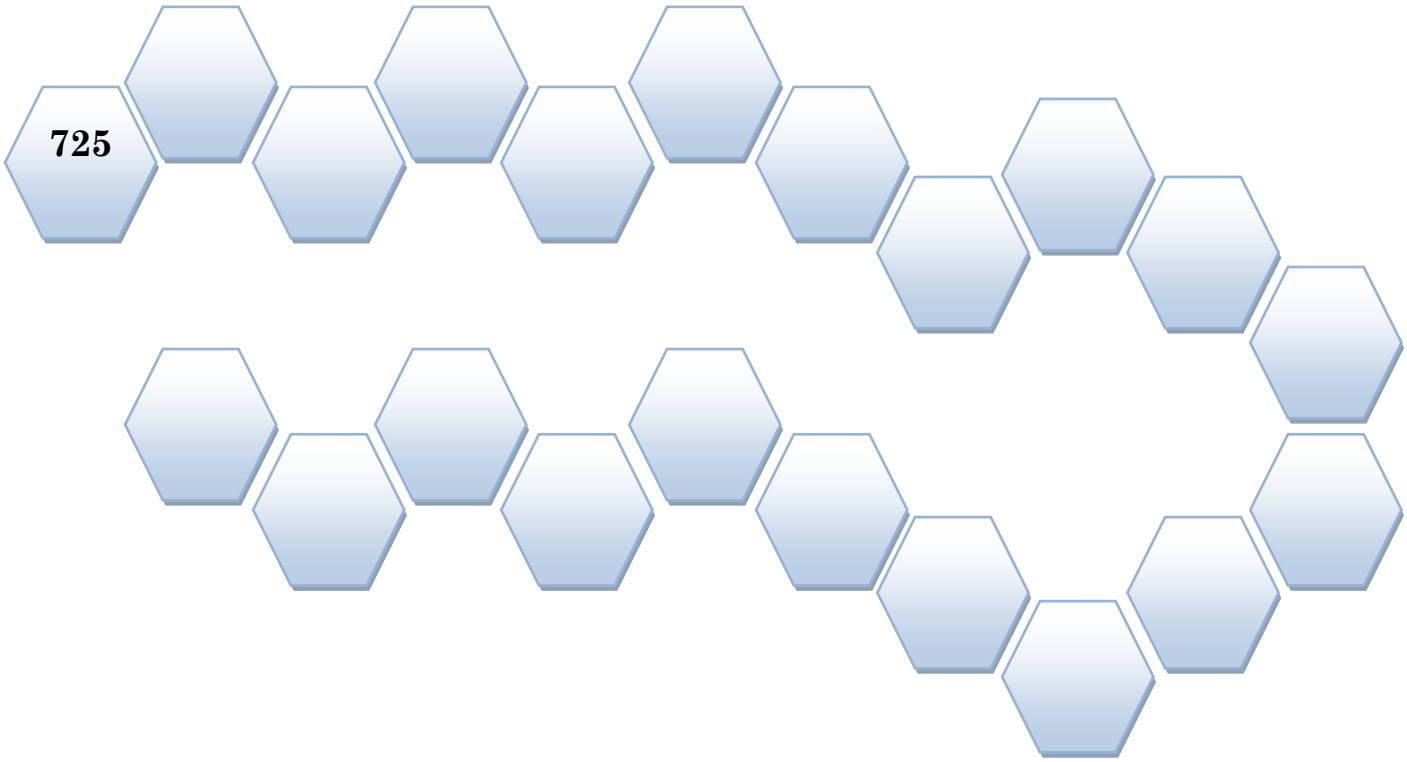

1 Aşağıdaki sayıdan başlayarak 100' er arttırarak yazınız.

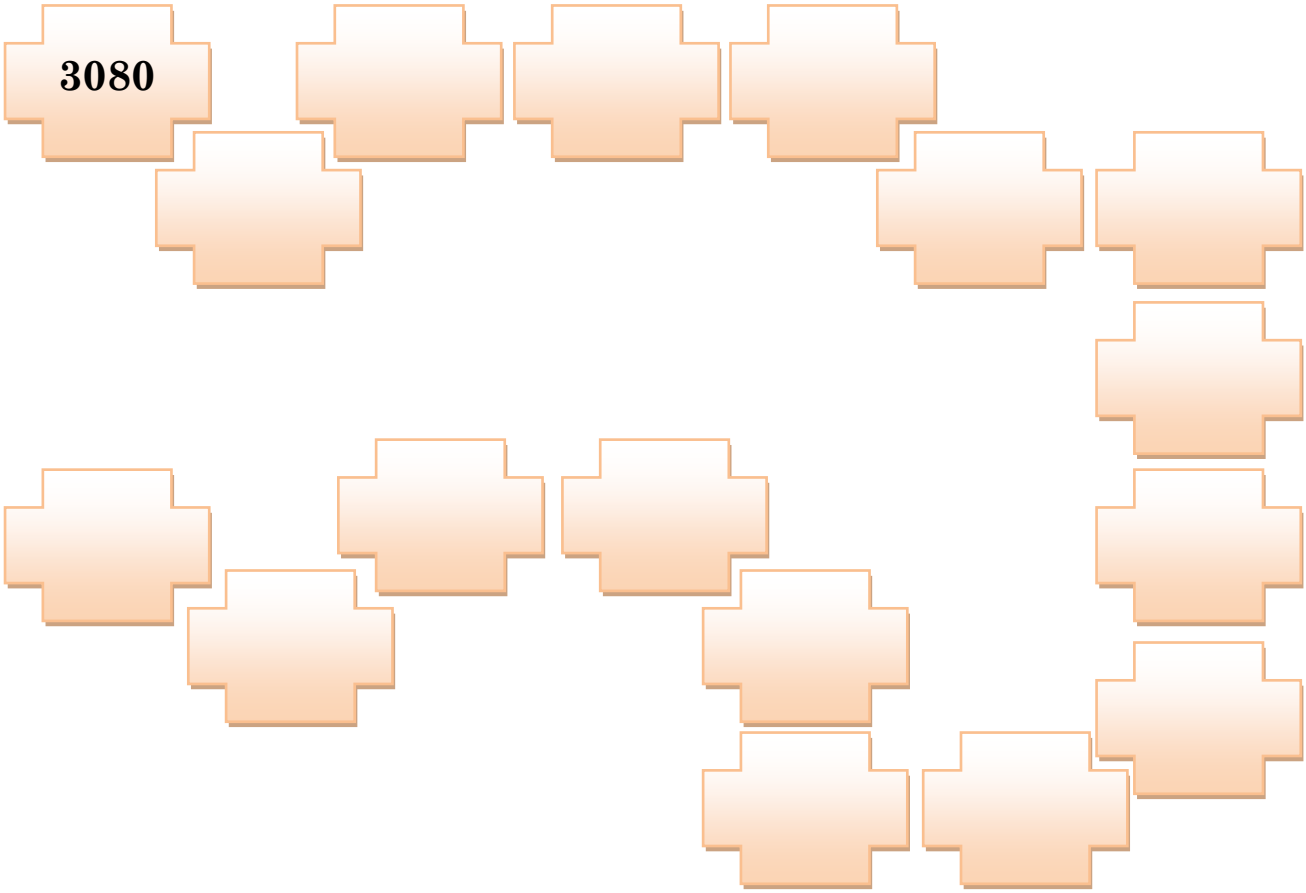

Muhammet ÖZENÇ

Adı : Soyadı :	**MATEMATİK** Doğal Sayılar Yüzer Biner Sayma	Etkinlik 1

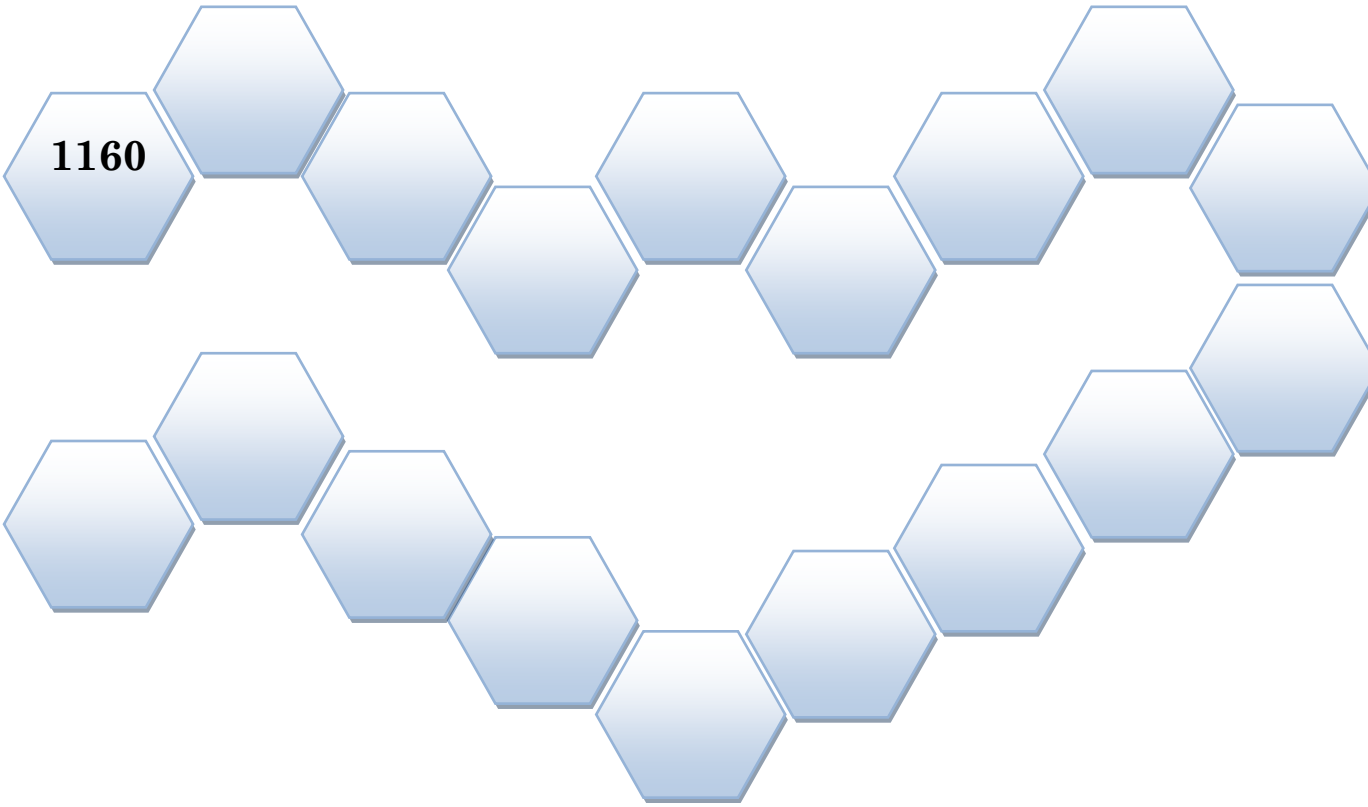

Aşağıdaki sayıdan başlayarak 1000' er arttırarak yazınız.

2

Aşağıdaki verilen sayıları söylenen kadar arttırarak yazınız.

2165	**Beş binlik arttır.**	
28369	**Dokuz binlik arttır.**	
301151	**Sekiz yüzlük arttır.**	
21690	**İki binlik arttır.**	
77256	**On binlik arttır.**	
110259	**Altı binlik arttır.**	

Muhammet ÖZENÇ